Nome: _____ PAPAPIU.COM.BR

Turma: _____ Data: _____

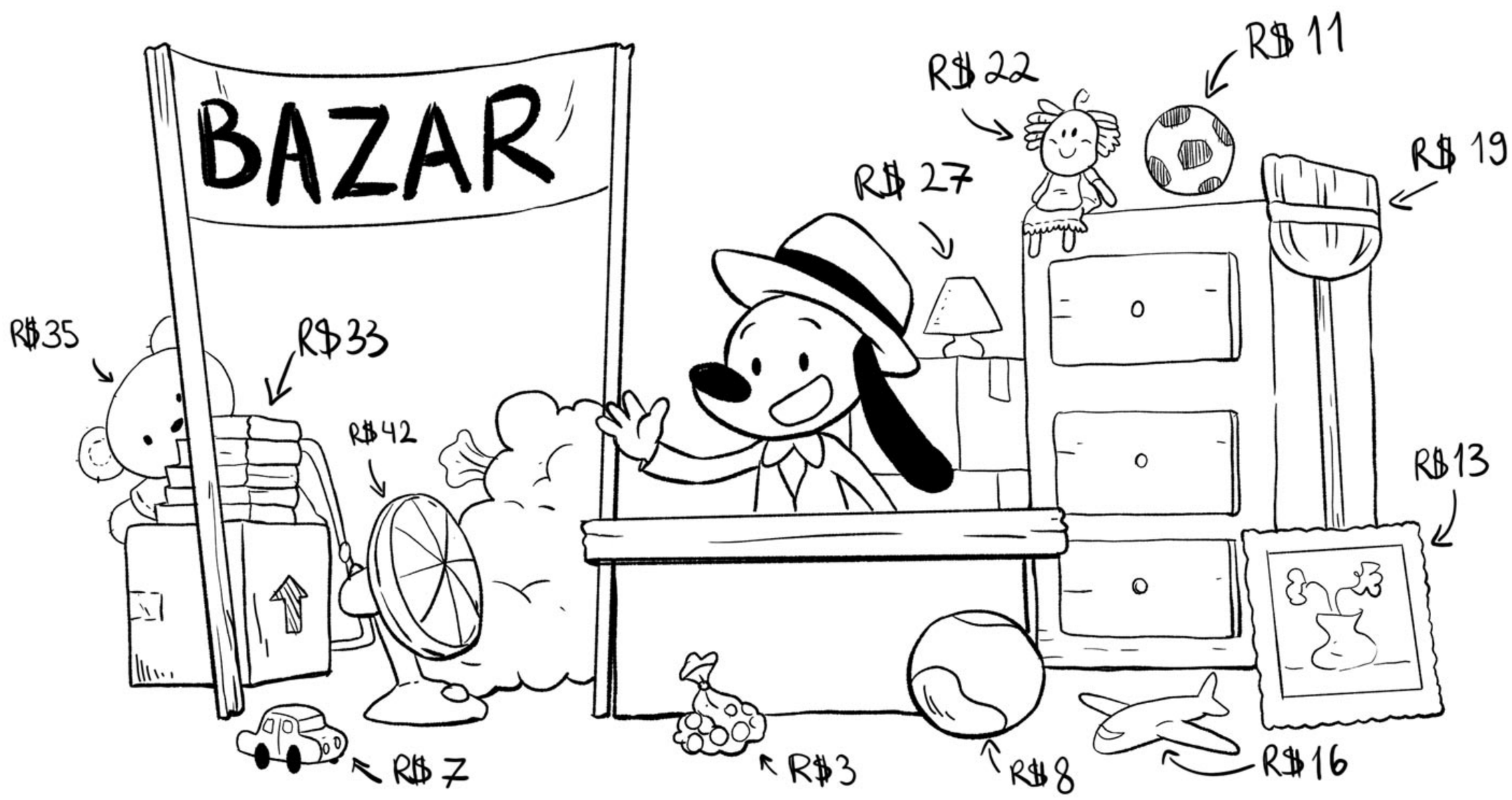

VOCÊ TEM 57 REAIS. PINTE OS OBJETOS QUE VOCÊ PODERIA COMPRAR COM ESSE DINHEIRO. A SOMA DO VALOR DE TODOS NÃO PODE PASSAR DO DINHEIRO QUE VOCÊ TEM.

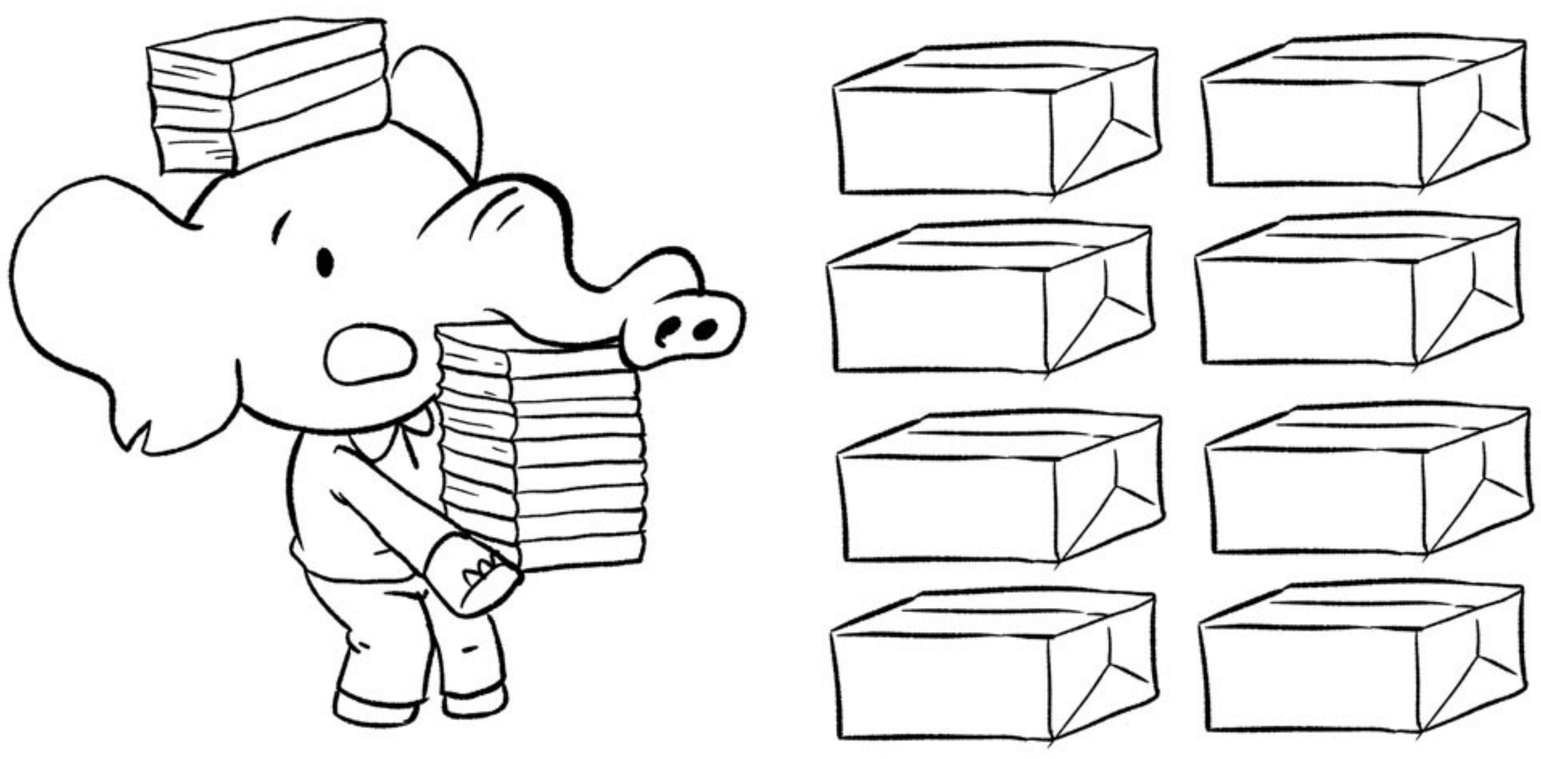

SE ELEFANTUDO COMPRAR 12 LIVROS E COLOCÁ-LOS EM CAIXAS ONDE CABEM 5 LIVROS CADA, DE QUANTAS CAIXAS ELE VAI PRECISAR? CIRCULE A QUANTIDADE DE CAIXAS.

Nome: _____ PAPAPIU.COM.BR

Turma: _____ Data: _____

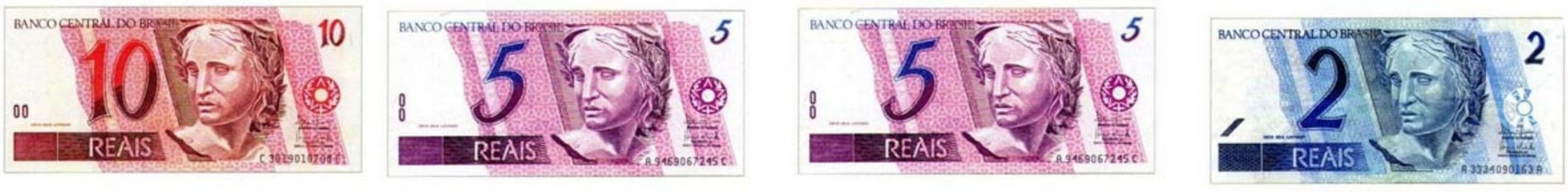

CONTE A QUANTIDADE DE DINHEIRO E MARQUE O OBJETO QUE PODE COMPRAR.

( ) 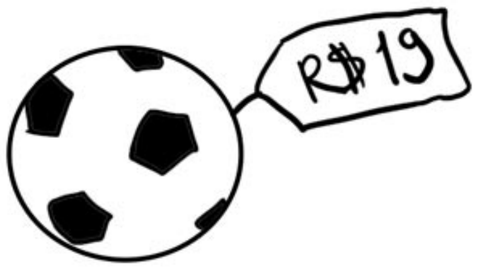

( ) 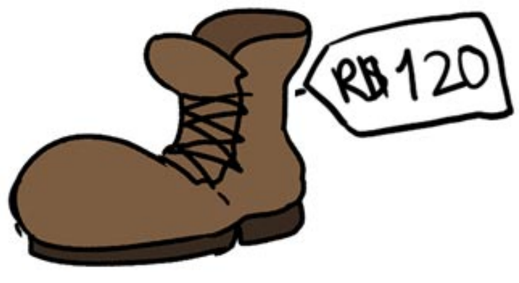

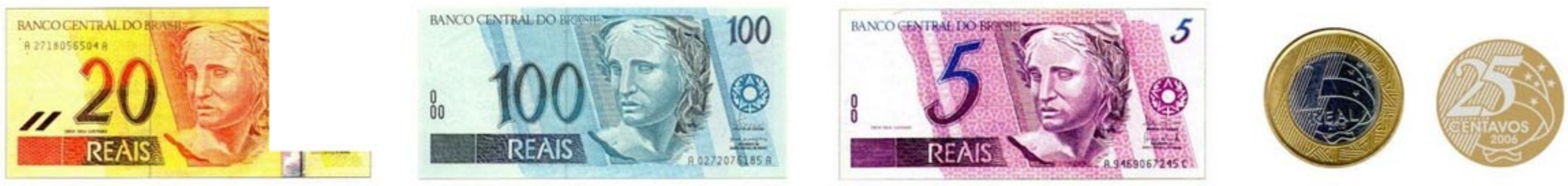

( ) 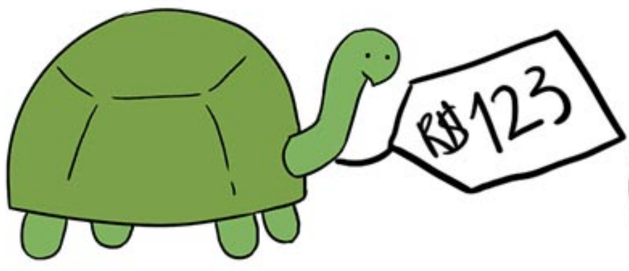

( ) 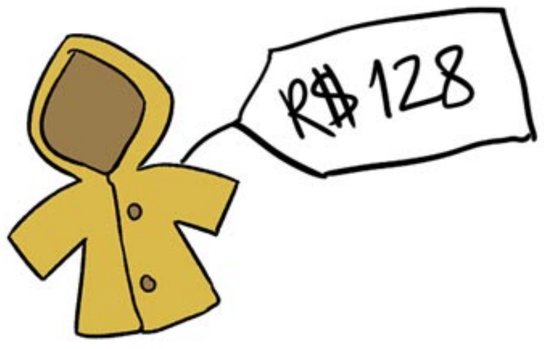

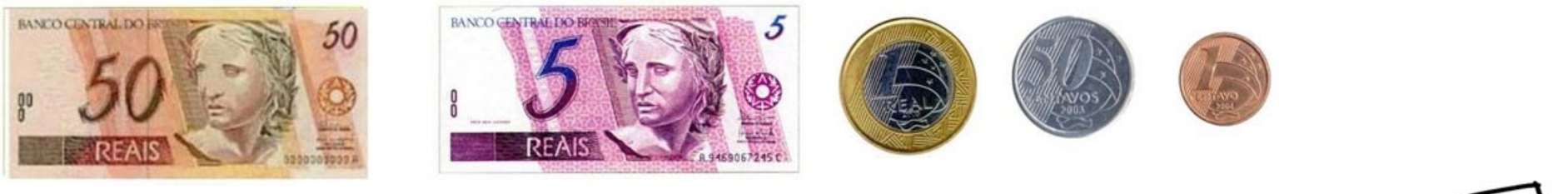

( ) 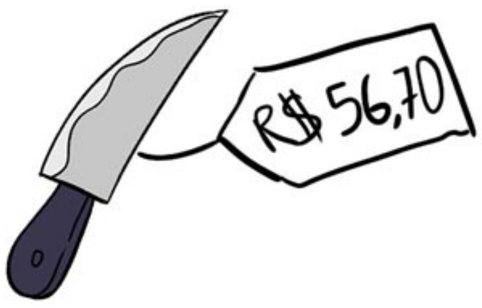

( ) 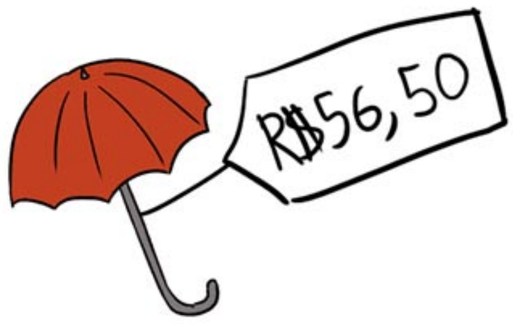

Nome: _____ PAPAPIU.COM.BR

Turma: _____ Data: _____

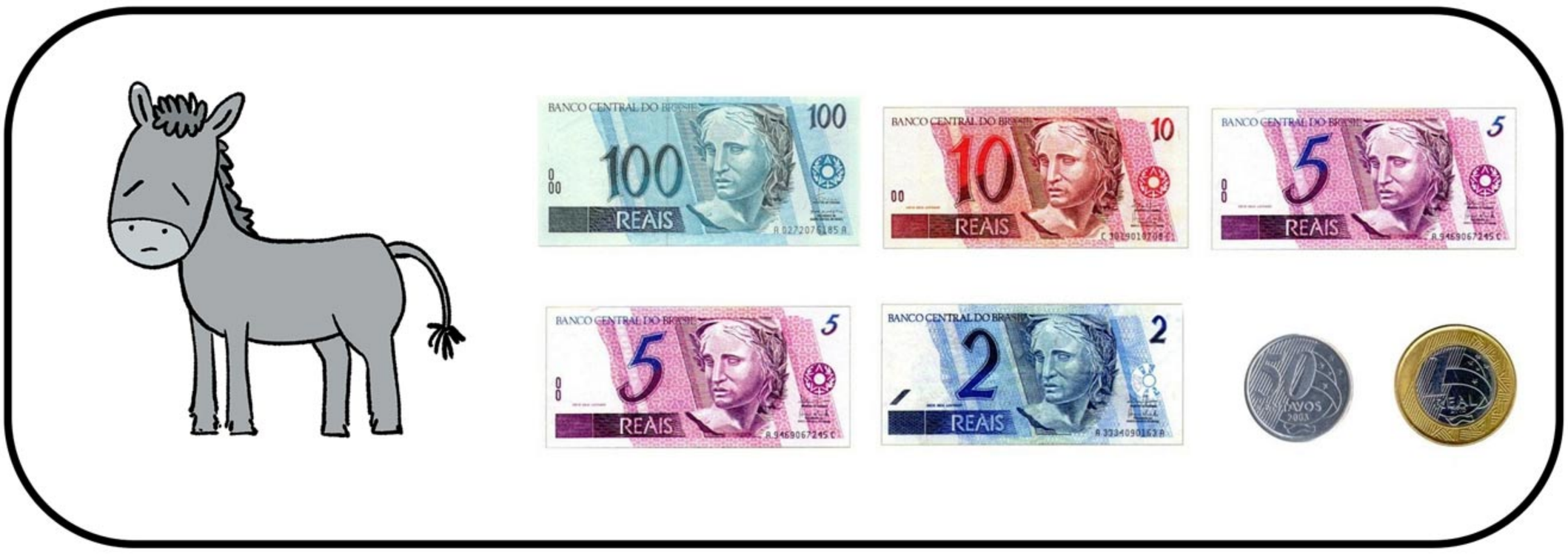

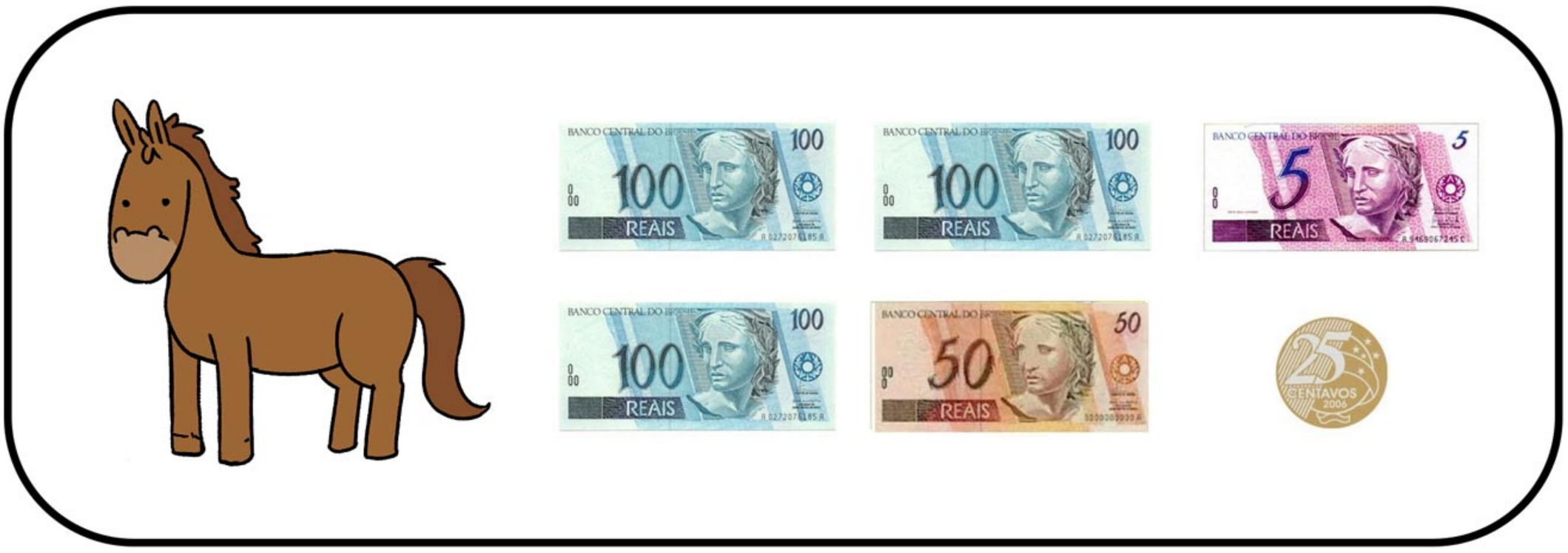

UM FAZENDEIRO QUER COMPRQAR UM NOVO ANIMAL.
ELE OBSERVA O CAVALO E O BURRO A SEGUIR:

QUAL ANIMAL VALE MAIS? _____

QUANTO VALE O BURRO? _____

QUANTO VALE O CAVALO? _____

QUANTO FALTA PARA O CAVALO VALER 400? _____