Nome: _____ PAPAPIU.COM.BR

Turma: _____ Data: _____

Adivinhando números

Procure no quadro os números que eles estão pensando e escreva no quadrado perto deles.

999	538	327	455	100

É o menor número formado por três algarismos.

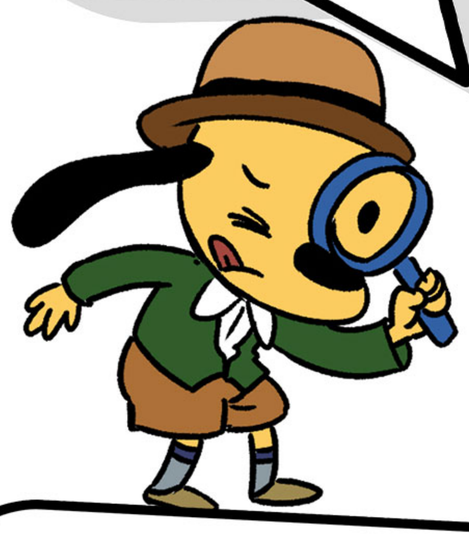

Fica entre 326 e 328.

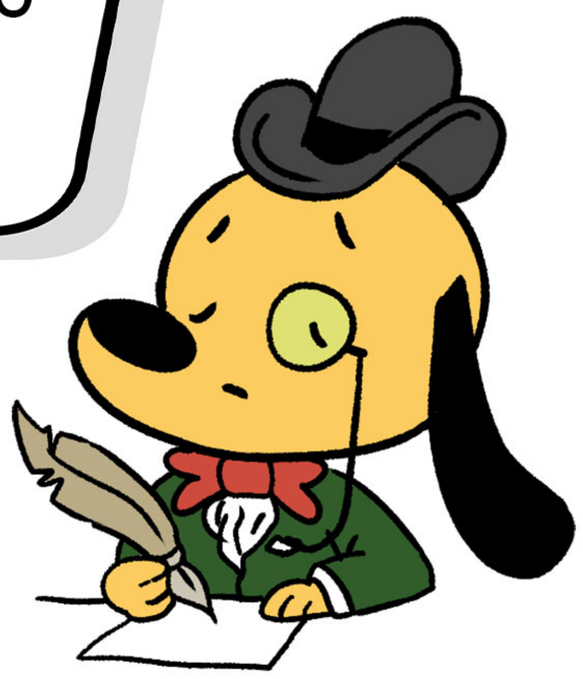

É um número par e vem depois do 537.

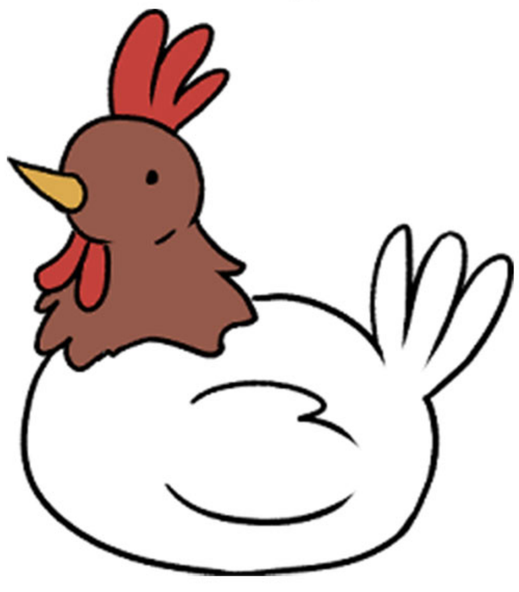

É o maior número formado por três algarismos.

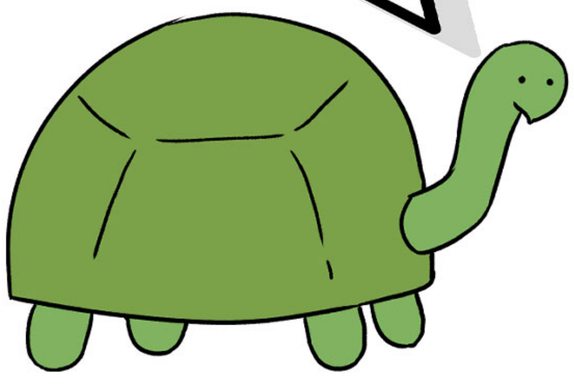

É um número ímpar e vem antes do 456.

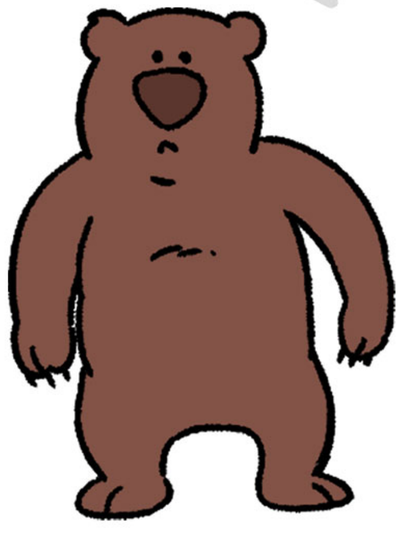

Nome: _____ PAPAPIU.COM.BR

Turma: _____ Data: _____

Tito foi à sorveteria comer picolés.

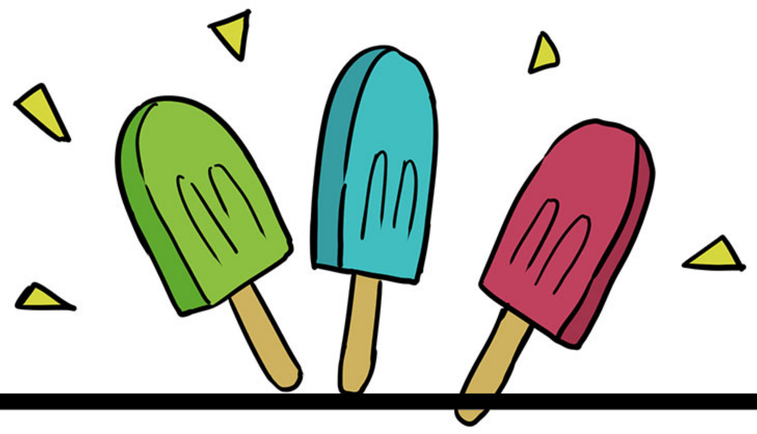

	Cálculos
Ele comprou 20 picolés e distribuiu igualmente entre ele e mais 3 amigos. Cada um ficou com _____ picolés.	
Dos 20 picolés 7 eram de chocolate e 11 de morango. O restante era de côco. Quantos eram de côco? _____	
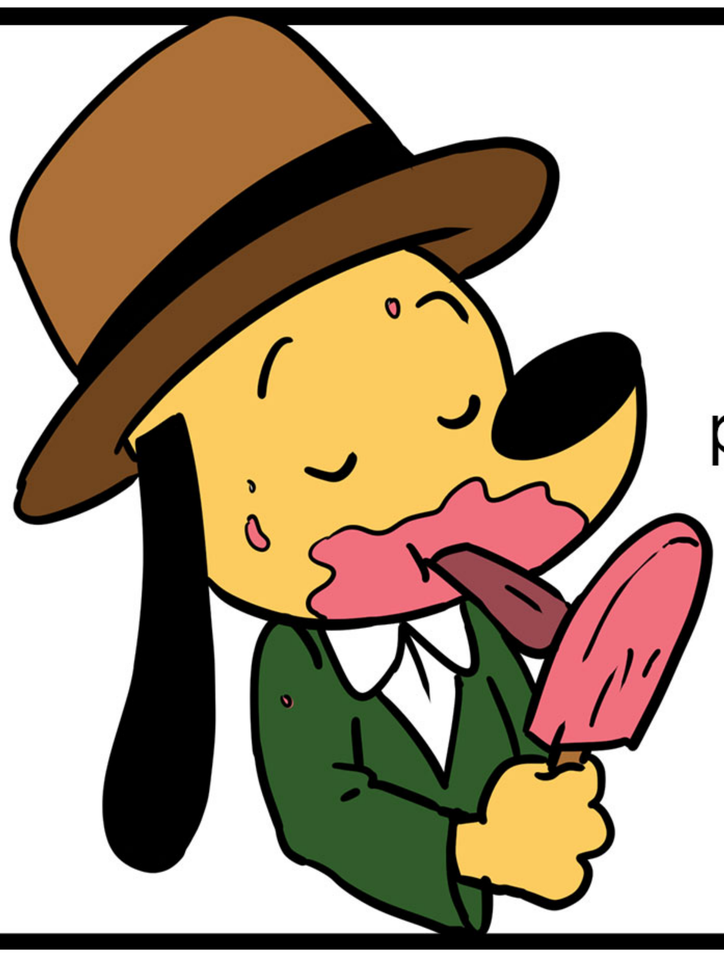 Tito comeu 3 de seus picolés. Quantos de seus picolés sobraram?	

Nome: _____ PAPAPIU.COM.BR

Turma: _____ Data: _____

#CÓDIGO SECRETO#

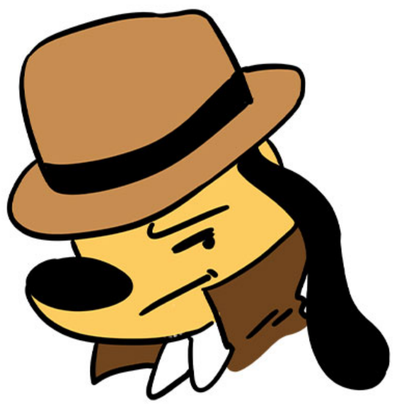

Resolva as multiplicações e troque os números pelas letras da tabela para descobrir a palavra secreta.

2x3 =
2X4 =
5X2 =
3X3 =
7x2 =
5x3 =

O	C	R	J	A	U
8	6	10	14	15	9

Palavra secreta: _____

Tito tem um codinome secreto, descubra qual é resolvendo as adições e desvendando o código.

252+321 =

212+401 =

500+288 =

347+347 =

730+229 =

531+399 =

O	A	R	H	L	E
573	930	613	959	694	788

Codinome: _____

Nome: _____ PAPAPIU.COM.BR

Turma: _____ Data: _____

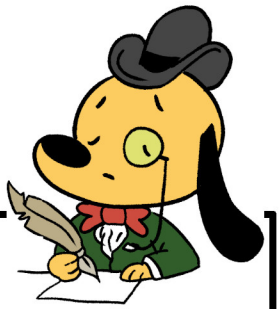

Resolva as subtrações:

89 - 85 =

60 - 53 =

400 - 32 =

264 - 65 =

Resolva as adições:

89 + 85 =

60 + 53 =

400 + 32 =

264 + 65 =

Complete a sequência lógica com os números que faltam.

123	234			456

Nome: _____ PAPAPIU.COM.BR

Turma: _____ Data: _____

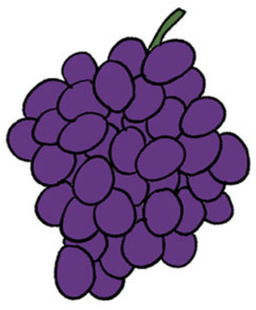

TABELA DE FRUTAS

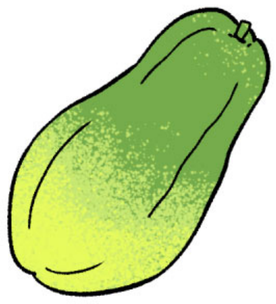

FRUTAS	QUANTIDADE
Banana	56
Caqui	20
Goiaba	15
Abacate	8
Maça	38
Abacaxi	23
Laranja	56

Qual a quantidade total de banana, maçã e laranja juntas?

_____

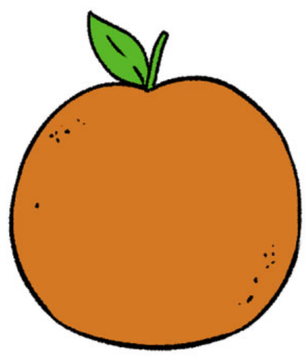

Quantas laranjas tem a mais que abacates?

_____

Quais frutas tem quantidades pares?

_____

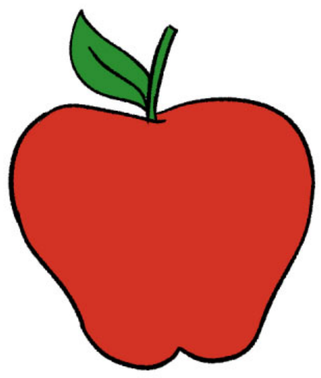

Qual fruta tem a menor quantidade?

_____

Qual(ais) fruta(s) tem a maior quantidade?

_____